ZUSAMMENZÄHLEN - ZAHLENRAUM 10

Zähle die Dinge zusammen. Füge die Rechnung und die Summe ein. Ein Beispiel:

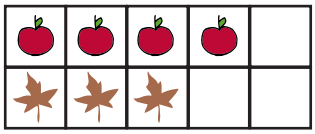

4 + 3 = 7

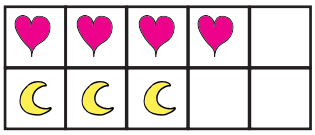

___ + ___ = ___

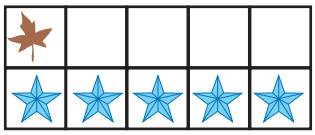

___ + ___ = ___

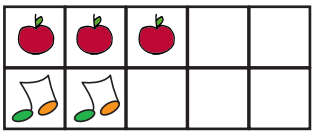

___ + ___ = ___

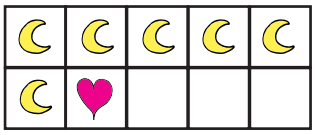

___ + ___ = ___

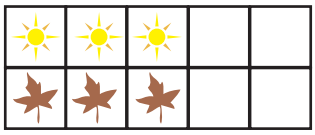

___ + ___ = ___

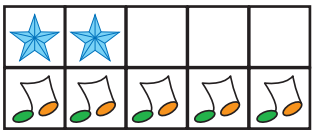

___ + ___ = ___

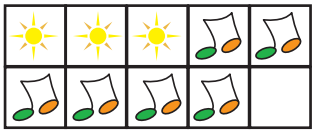

___ + ___ = ___

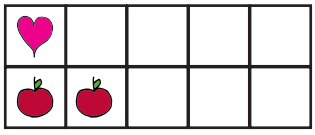

___ + ___ = ___

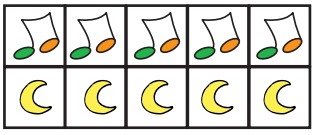

___ + ___ = ___

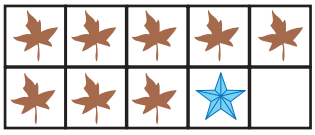

___ + ___ = ___

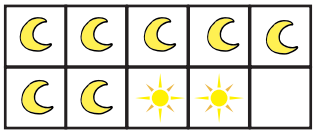

___ + ___ = ___

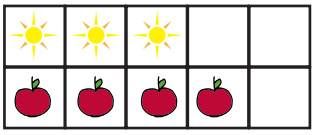

___ + ___ = ___

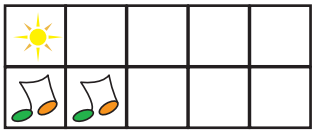

___ + ___ = ___

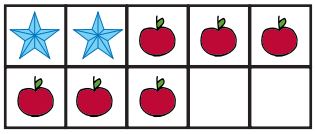

___ + ___ = ___

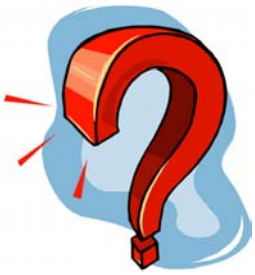

JI © Aduis