OPTELLEN - GETALLENGEBIED TOT 10

Tel de dingen bij elkaar op.
Vul de som en het totaal in.
Een voorbeeld:

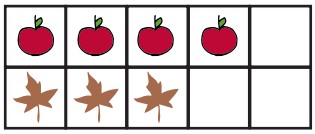

4 + 3 = 7

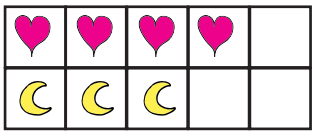

___ + ___ = ___

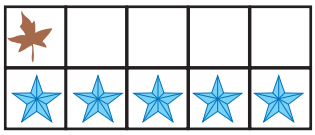

___ + ___ = ___

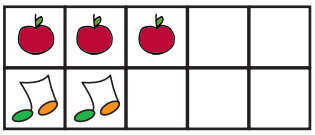

___ + ___ = ___

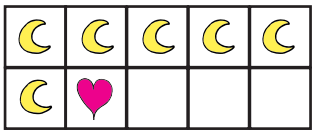

___ + ___ = ___

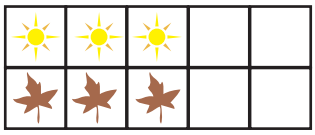

___ + ___ = ___

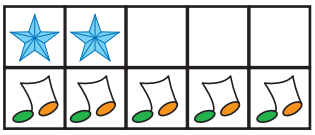

___ + ___ = ___

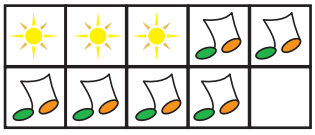

___ + ___ = ___

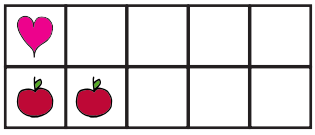

___ + ___ = ___

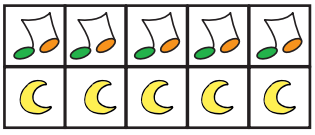

___ + ___ = ___

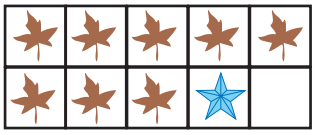

___ + ___ = ___

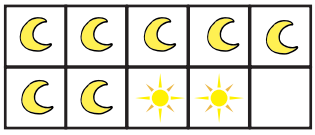

___ + ___ = ___

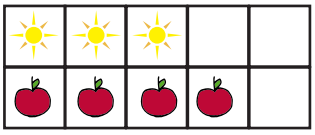

___ + ___ = ___

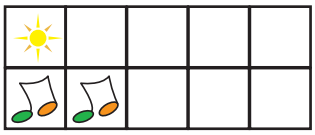

___ + ___ = ___

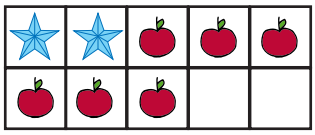

___ + ___ = ___

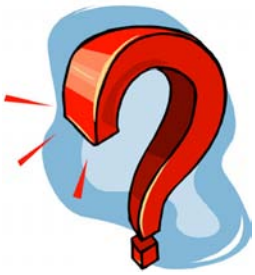

JI © Aduis