Geld aus dem Sparschwein zählen

Wieviel Geld befand sich in den jeweiligen Sparschweinen?
Notiere die Summe in das Kästchen nebenan.

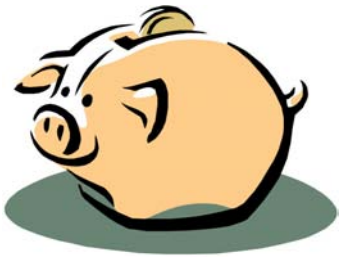

1€ 2€ 2€ 1€ 1€

10€ 20€ 10€

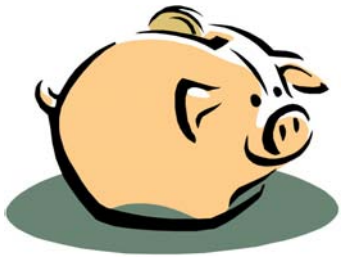

1€ 2€ 2€ 1€ 2€

10€ 50€ 10€ 5€

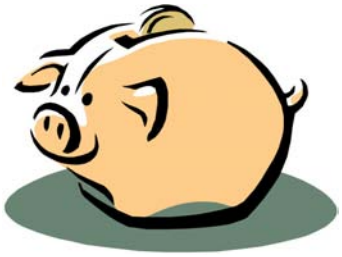

50€ 20€ 10€ 5€ 2€ 1€ 1€

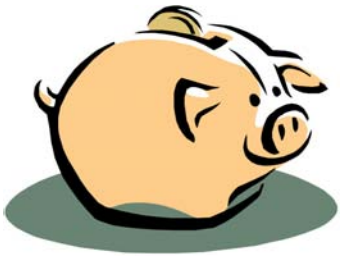

5€ 2€ 20€ 1€ 20€ 2€ 1€ 1€

JI © Aduis