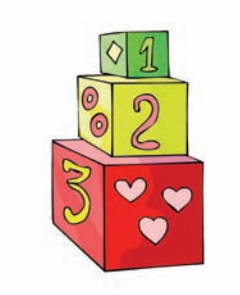

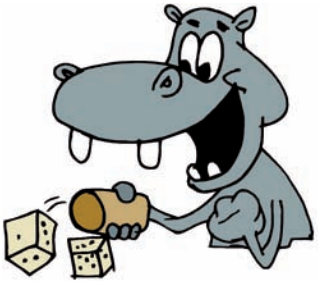

Welke plattegronden kunnen tot een kubus worden gevouwen?

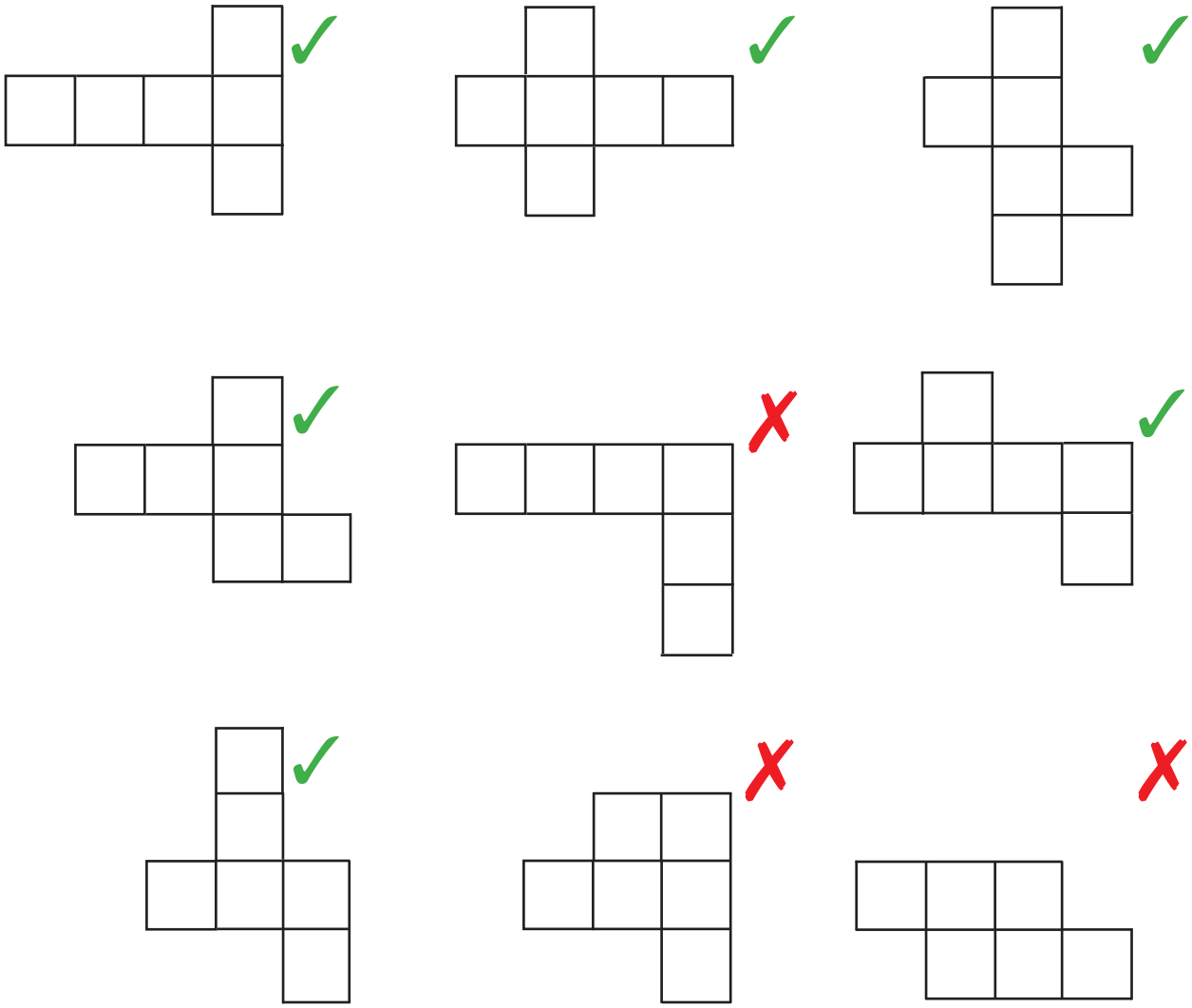

Bekijk de plattegronden goed. 3 van hen kunnen niet tot een kubus worden gevouwen. Markeer deze 3 met een rood kruis. De andere, welke wel tot een kubus kunnen worden gevouwen, markeer je met een groen vinkje.

JI © Aduis