Rekenslangen 0-50

Volg de „bal" en los tegelijkertijd de sommen op.
Klopt de uitkomst aan het einde, krijg je een punt.

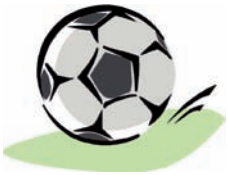

32 +14 46 -28 18 -5 13

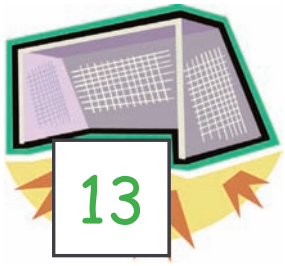

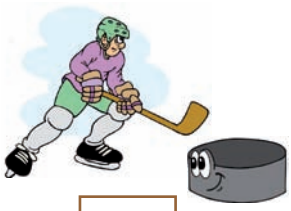

7 +42 49 -38 11 -7 4 +24 28

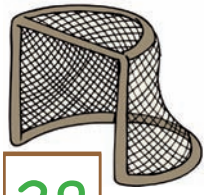

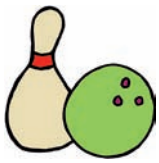

12 -9 3 +38 41 -18 23

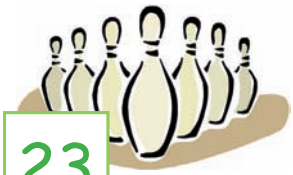

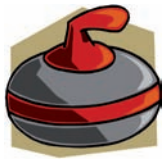

25 +23 48 -26 22 +28 50

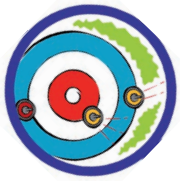

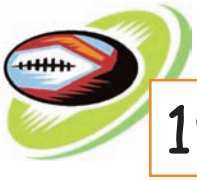

19 +18 37 +12 49 -15 34

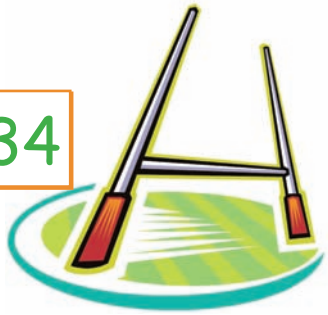

Hoeveel punten heb je verdiend?

JI © Aduis