Symbool = aantal

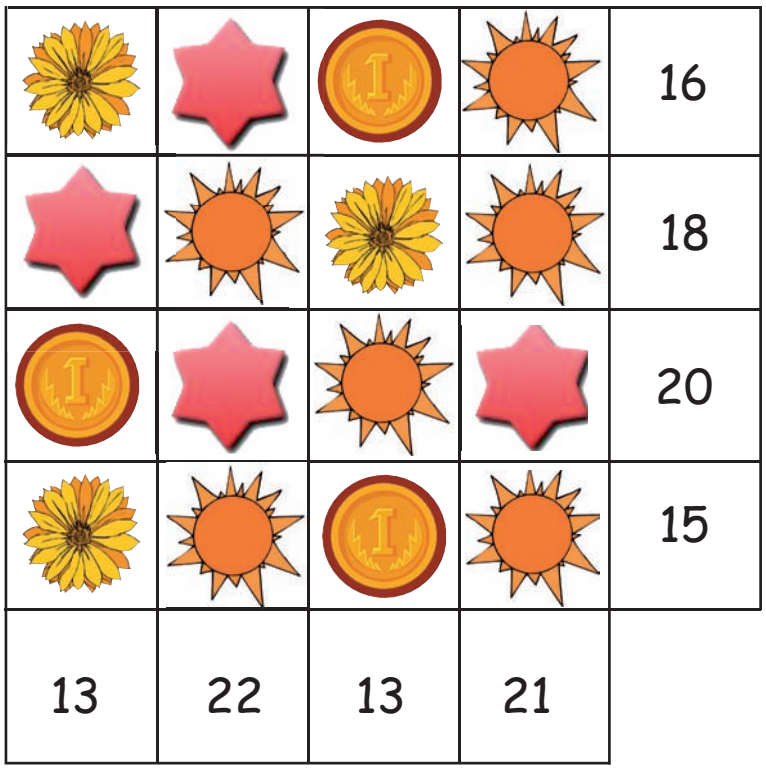

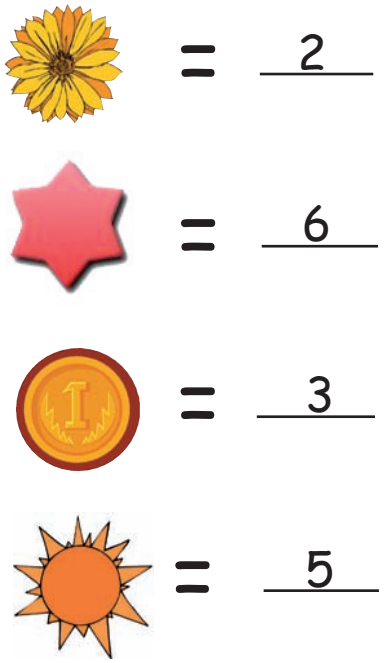

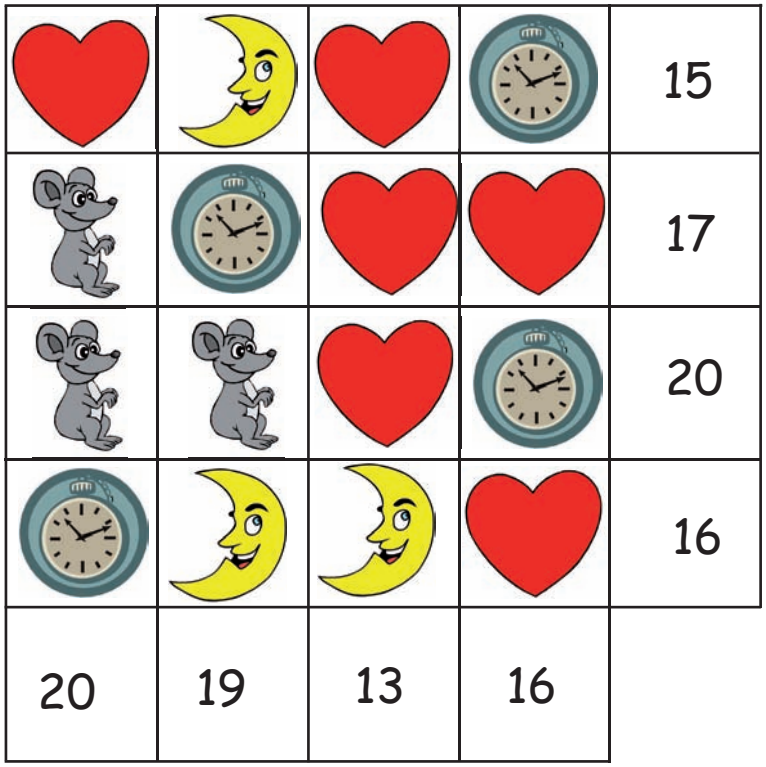

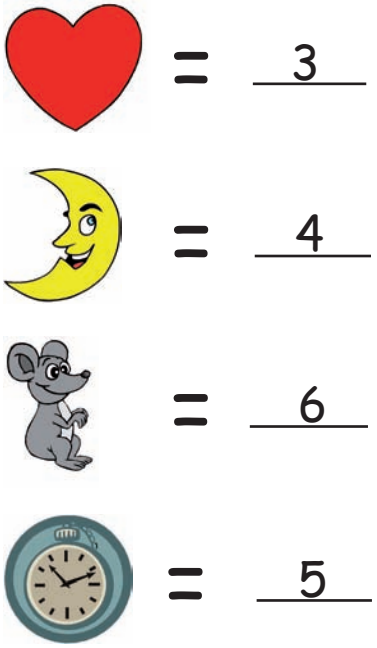

Raad welk getal achter elk symbool verborgen is (dezelfde symbolen = hetzelfde aantal).
Zorg ervoor dat het aantal aan het eind van elke regel correct is. Veel plezier bij het puzzelen!

JI © Aduis